Tehtävä 1

Asteikot 1

Kirjoita pyydetyt asteikot ja merkitse koko- ja puolisävelaskelet

G:

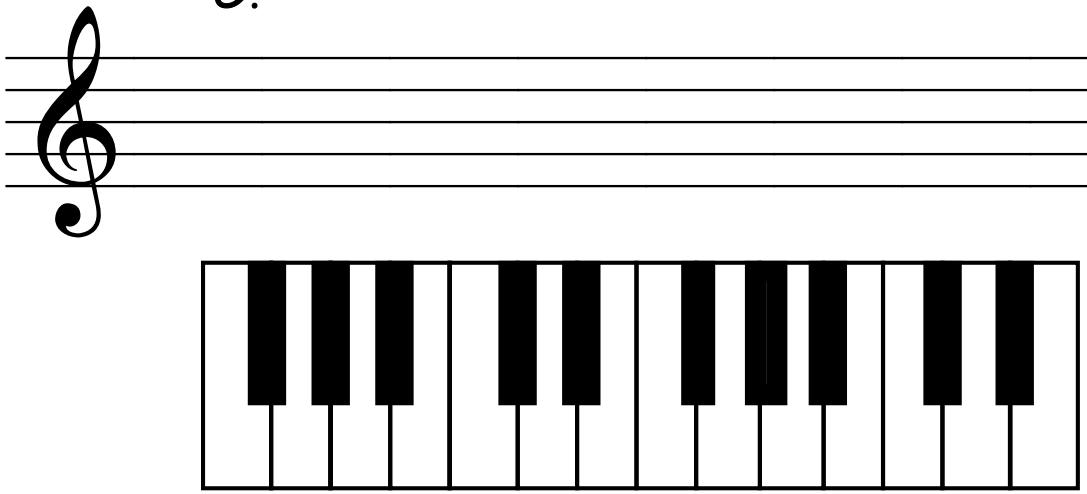

D:

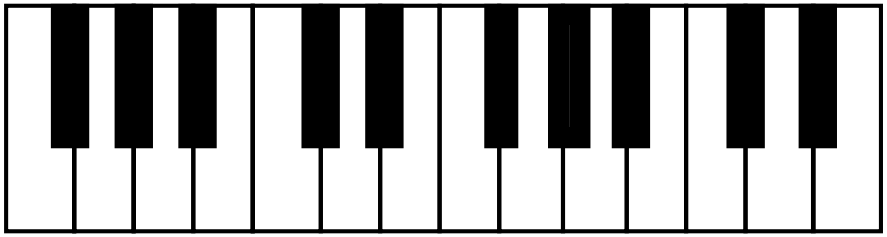

A:

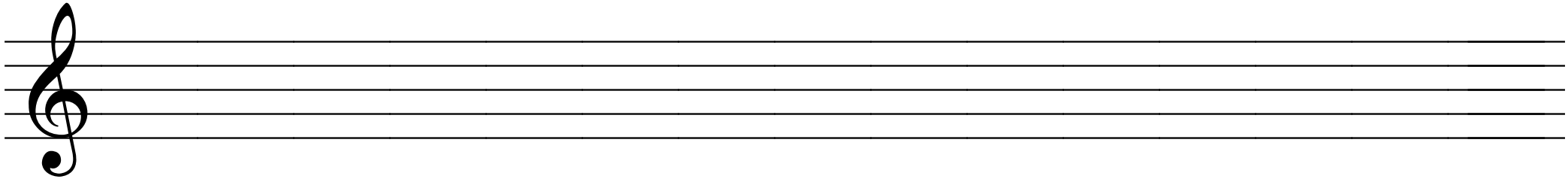

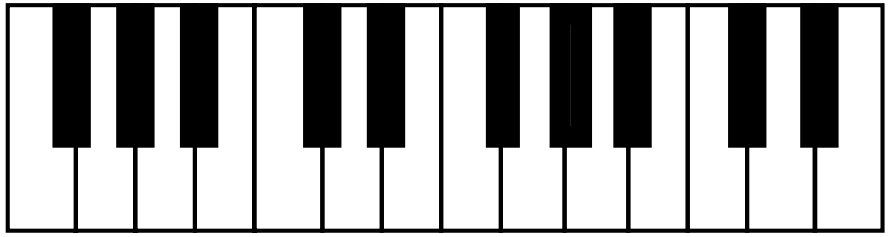

E:

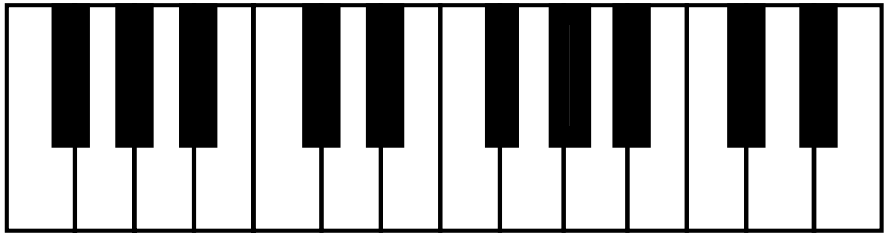

© 2007 Mika Perkiö